LABORATORIUM INQUIRY

JEMBATAN WHEATSTONE DAN RANGKAIAN LR SERI

Kemampuan yang dibangun dalam laboratorium inquiry :

- Mampu menyusun rangkaian jembatan Wheatstone
- Menjelaskan sifat rangkaian jembatan Wheatstone
- Mampu menggunakan hambatan geser
- Mampu menggunakan dan membaca besar hambatan bangku
- Mampu mengukur hambatan dengan menggunakan metode jembatan Wheatstone
- Mampu menyusun rangkaian LR seri
- Mampu menggunakan Voltmeter dan Amperemeter pada rangkaian LR seri
- Mampu merumuskan nilai impedansi, reaktansi induktif dan induktansi diri dari rangkaian LR seri

Materi

Eksperimen 1

- Rangkaian jembatan Wheatstone
- Sifat rangkaian jembatan Wheatstone
- Menggunakan hambatan geser
- Menggunakan hambatan bangku
- Mengukur hambatan dengan menggunakan metode jembatan Wheatstone

Eksperimen 2

- Rangkaian LR seri
- Menggunakan Voltmeter dan Amperemeter pada rangkaian LR seri
- Merumuskan nilai impedansi, reaktansi induktif dan induktansi diri dari rangkaian LR seri

Eksperimen 1

Jika anda memiliki empat buah resistor memiliki tahanan masing-masing 100Ω, 500Ω, dan 1000Ω. Resistor keempat belum anda ketahui besarnya.

- Bagaimana anda dapat menentukan tahanan yang belum diketahui tersebut ?
- Metode apa yang sebaiknya anda pergunakan ?

- Apa yang dimaksud dengan jembatan Wheatstone ? Untuk apa ?
- Bagaimana prinsip kerja dari jembatan Wheatstone ?
- Apa kelebihan dan kekurangan dengan menggunakan tersebut ?

- Gambarkan sketsa rancangan rangkaian dengan menggunakan prinsip tersebut ?
- Bagaimana prosedur percobaannya ?
- Bagaimana menentukan besar tahanan yang belum diketahui nilainya tersebut berdasarkan prosedur yang anda buat ?
- Tuliskan persamaan yang digunakan? Buktikan ?
- Berdasarkan persamaan yang anda peroleh, tentukan harga tahanan yang belum diketahui tersebut ?

Jembatan Wheatstone

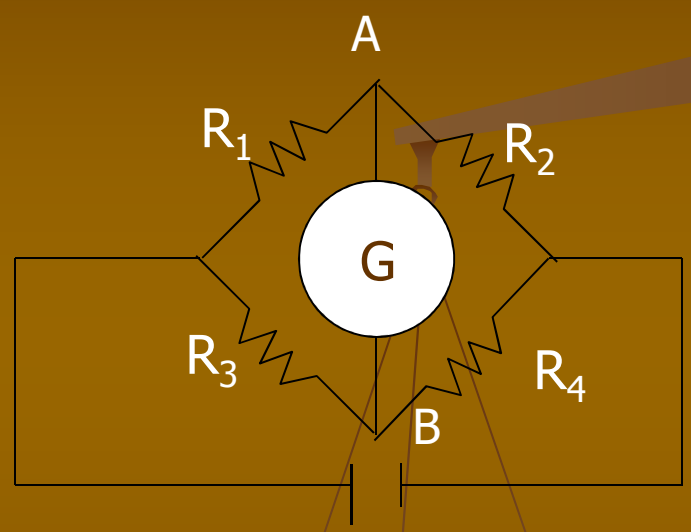

$R_1.R_4=R_2.R_3$

Buktikan yah…

Praktikum Induktansi Diri

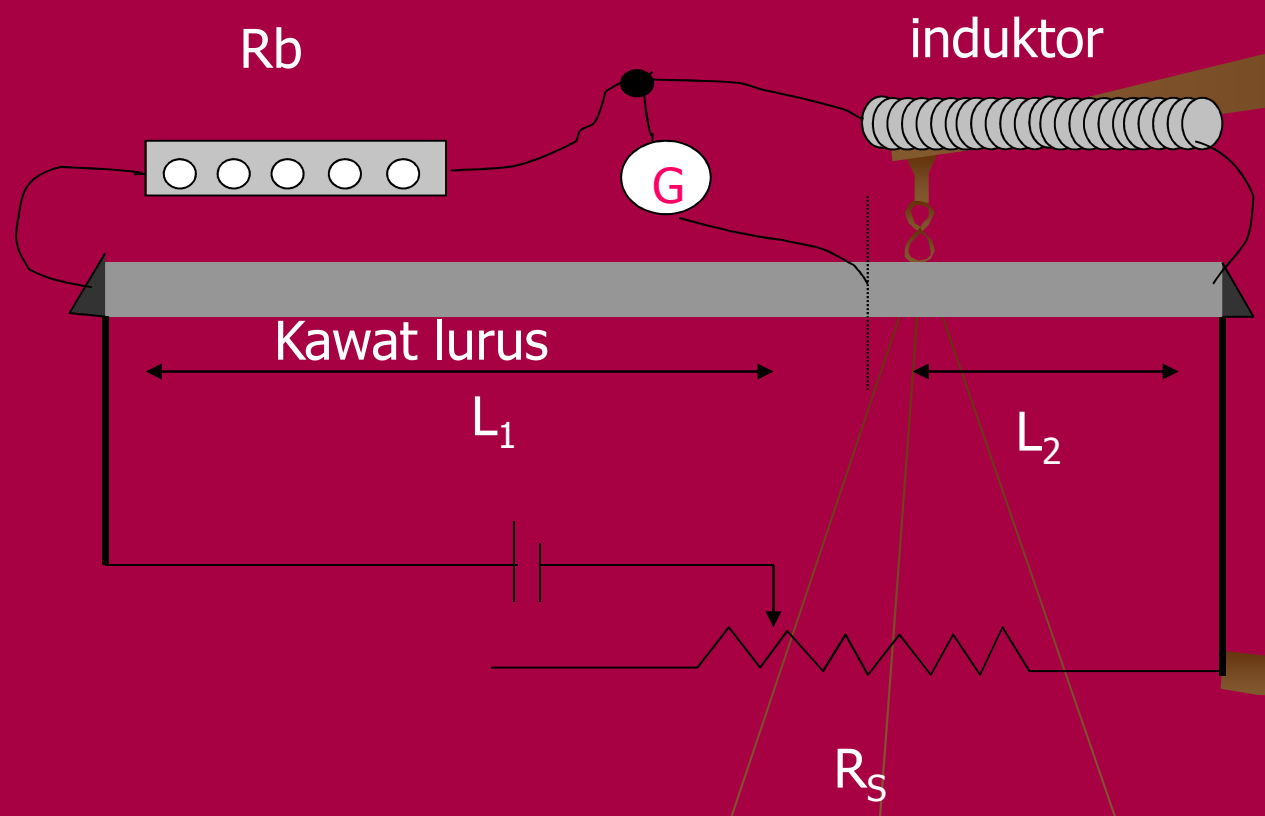

Sebutkan komponen-komponen listrik penyusun rangkaian di atas ?

- Pelajari cara penggunaan dan pembacaan besar hambatan bangku!
- Setelah anda menguasai, rangkailah rangkaian tersebut! (Sebelum anda mencoba, diskusikan dengan asisten atau dosen)

Tugas 1

- Berdasarkan prinsip Jembatan Wheatstone, rumuskan persamaan untuk menentukan besar hambatan murni induktor pada rangkaian tersebut ?
- Diskusikan dengan teman sekelompok anda bagaimana anda membuat prosedur percobaan dari rangkaian yang anda buat untuk menentukan hambatan murni dari induktor! Apa yang akan anda peroleh dari rancangan percobaan tersebut?
- Diskusikan pula mengenai pengolahan datanya!

Eksperimen 2 : Rangkaian LR seri

- Sebutkan nama-nama simbol komponen listrik di bawah ini ?

(a)

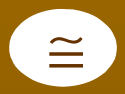

(d)

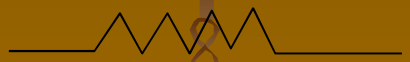

(b)

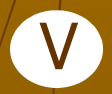

(e)

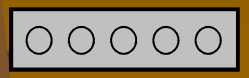

(c)

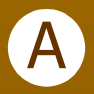

(f)

- Buatlah sketsa rangkaian LR seri yang tersusun dari komponen tersebut ?

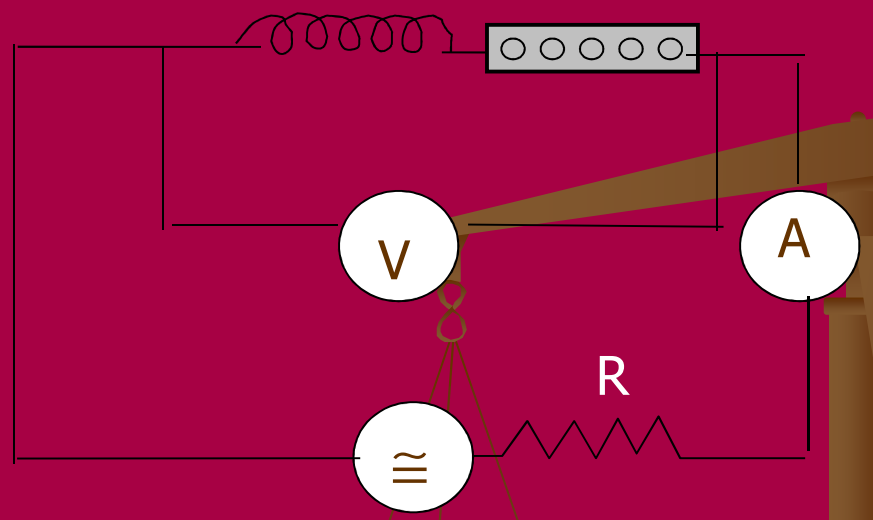

Samakah rangkaian yang anda buat dengan rangkaian berikut ?

- Berdasarkan rangkaian diatas, variabel-variabel apa saja yang dapat anda ukur?

- Berdasarkan variabel yang anda peroleh, bagaimana anda menentukan besar impedansi? Besaran apa saja yang anda butuhkan? Bagaimana bentuk persamaannya?
- Sebutkan variabel-variabel apa saja yang anda butuhkan untuk menentukan besar reaktansi induktif? Bagaimana bentuk persamaannya?
- Bagaimana anda menentukan besar induktansi diri dari rangkaian tersebut? Variabel-variabel apa saja yang anda butuhkan? Tuliskan pula persamaannya?

Tugas 2

- Diskusikan dengan teman sekelompok anda, susun prosedur percobaan dari rangkaian yang anda buat untuk menyelidiki pengaruh inti besi terhadap nilai induktansi diri dari kumparan?
- Diskusikan pula mengenai pengolahan datanya ?

THANK YOU

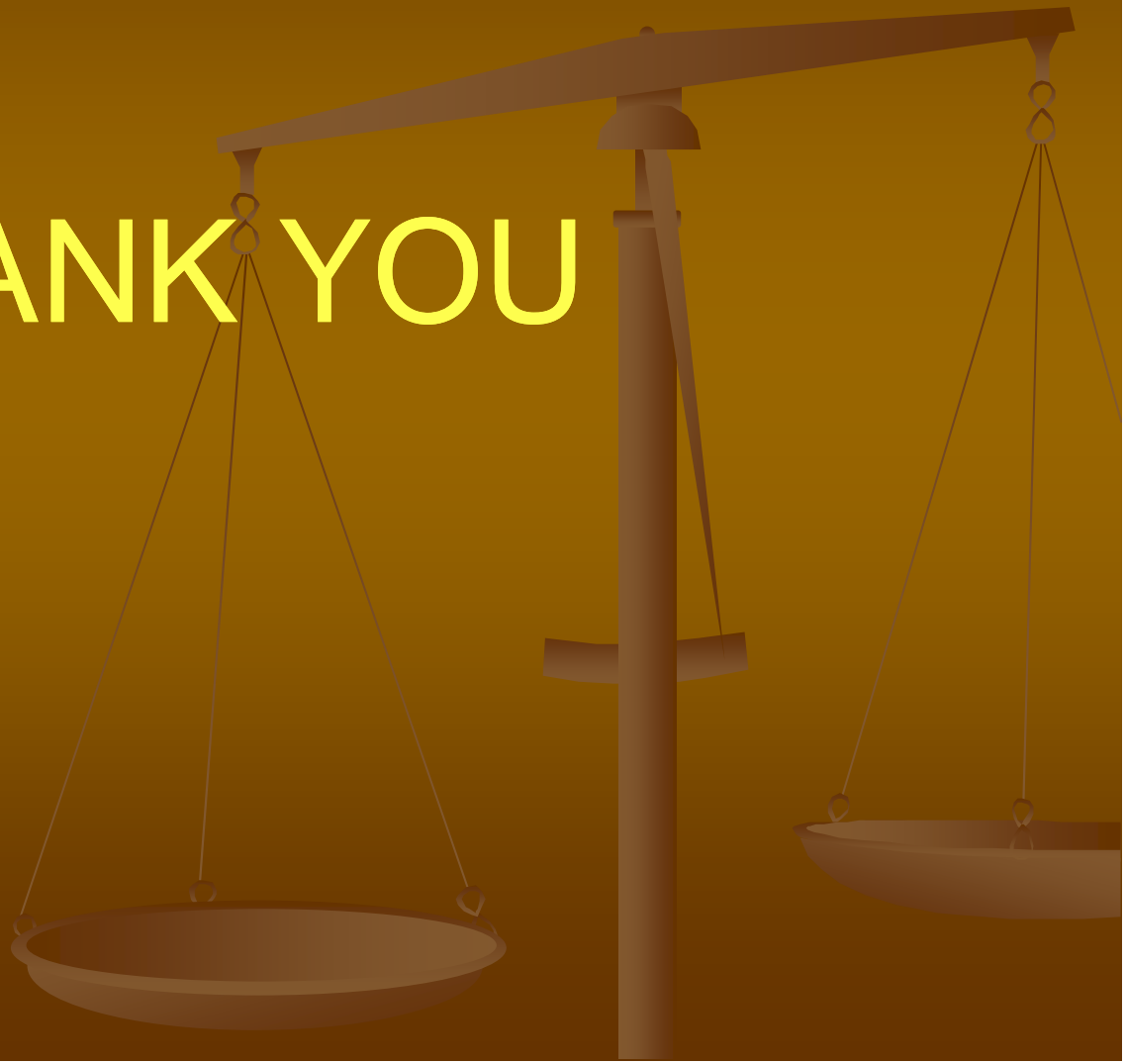