URUTAN OPERASI HITUNG KURANG BAGI

Bahan Kuliah Media Pembelajaran Matematika

DR. DARHIM, M.Si.
FPMIPA UPI BANDUNG

MASALAH

- Dimungkinkan terdapat lebih dari satu operasi hitung berbeda dalam satu ekspresi (kalimat matematika)
- Mana yang terlebih dahulu dioperasikan?
- Pengerjaan yang dilakukan berpeluang salah melakukan urutan operasi
- Kesalahan memilih urutan operasi, akan berdampak terhadap kesalahan yang fatal.

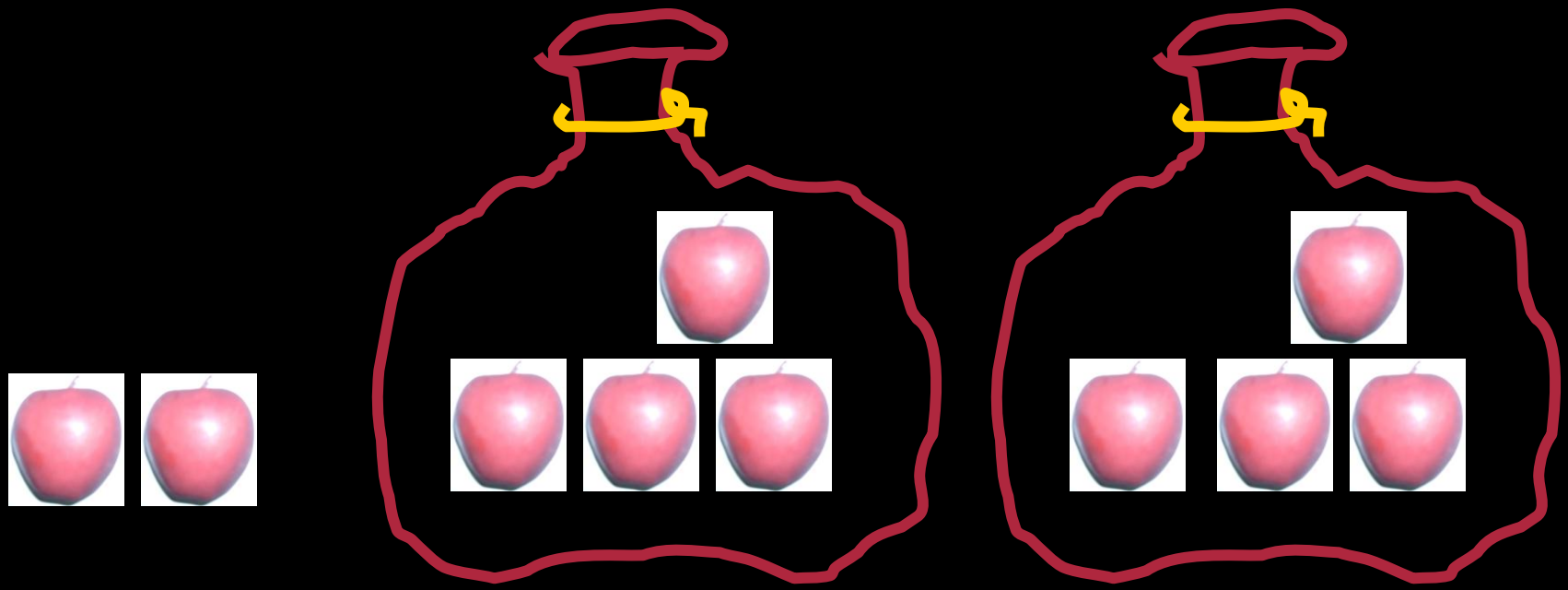

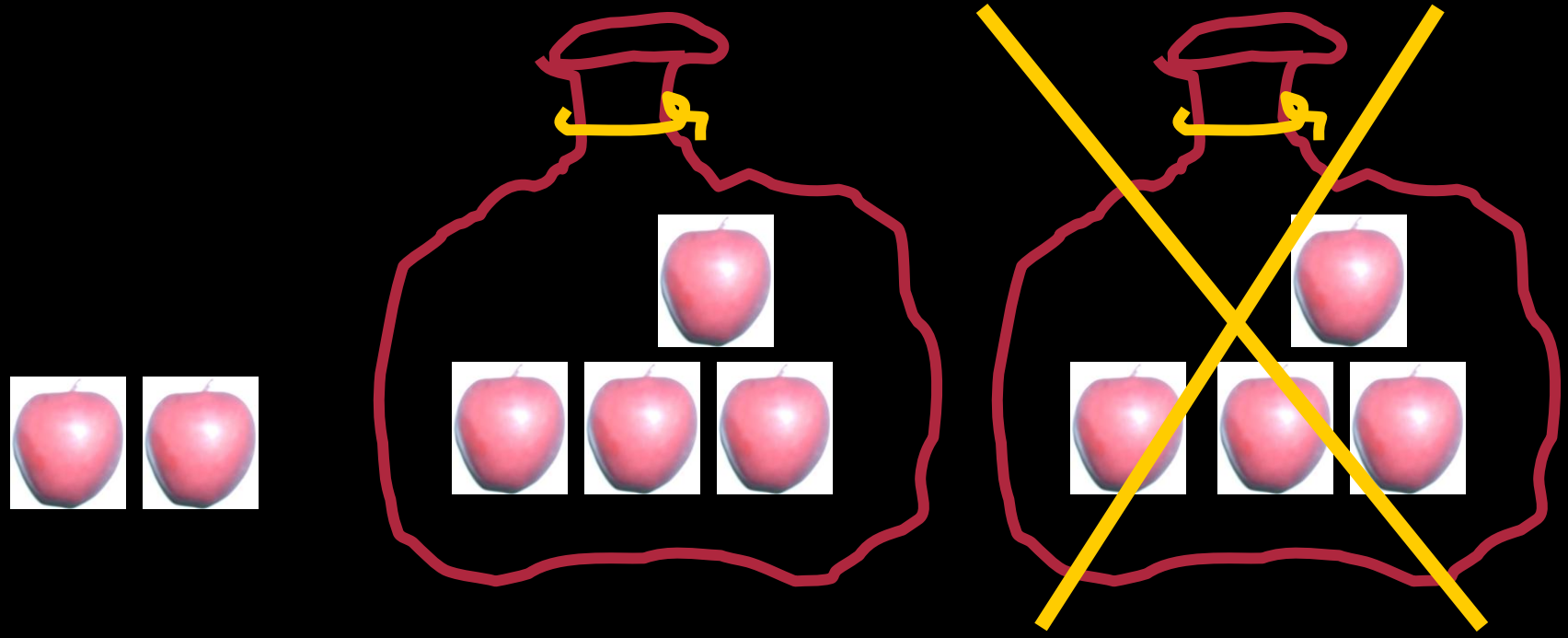

Ghazy mempunyai 10 buah mainan. Ghazy mengemas 8 buah mainan dalam 2 kotak yang berisi sama. Ghazy memberikan satu kotak mainan kepada Hildy. Berapa banyak mainan yang dimiliki Ghazy sekarang?

10 - 8 : 2 = ...

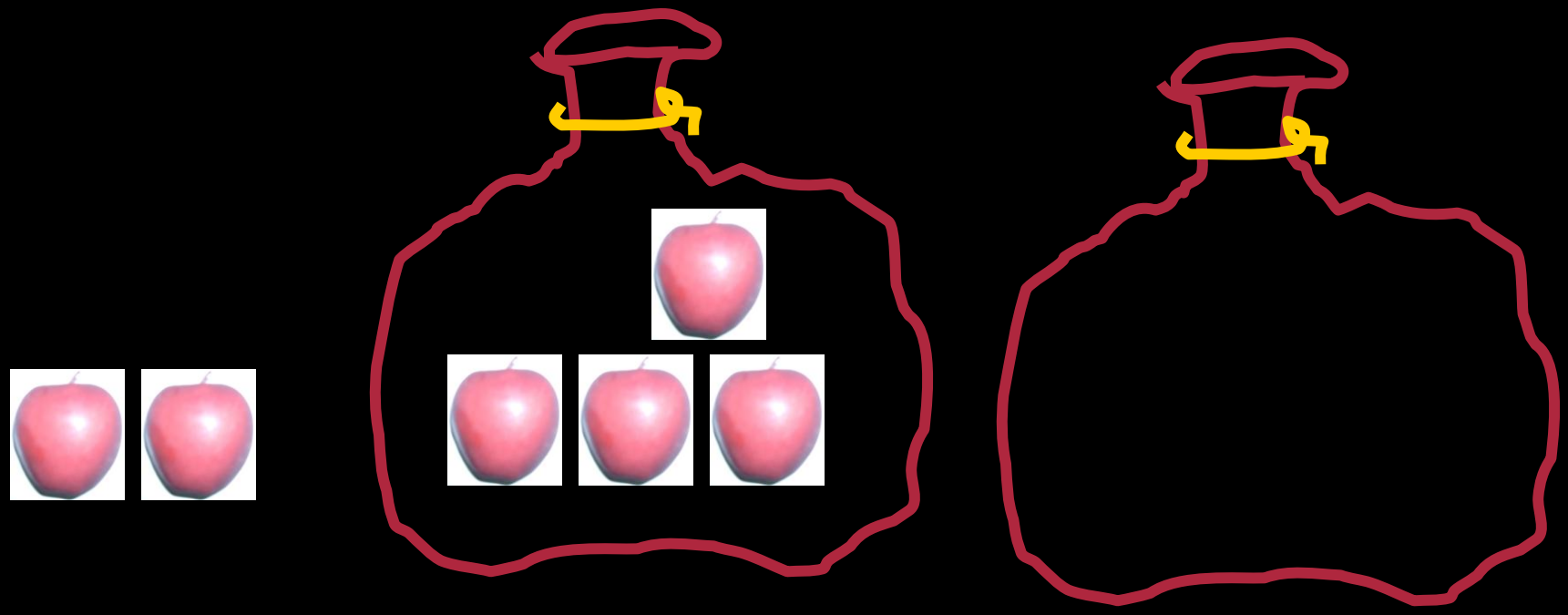

BAGAIMANA CARA PENGERJAANNYA?

10 - 8 : 2 = ...

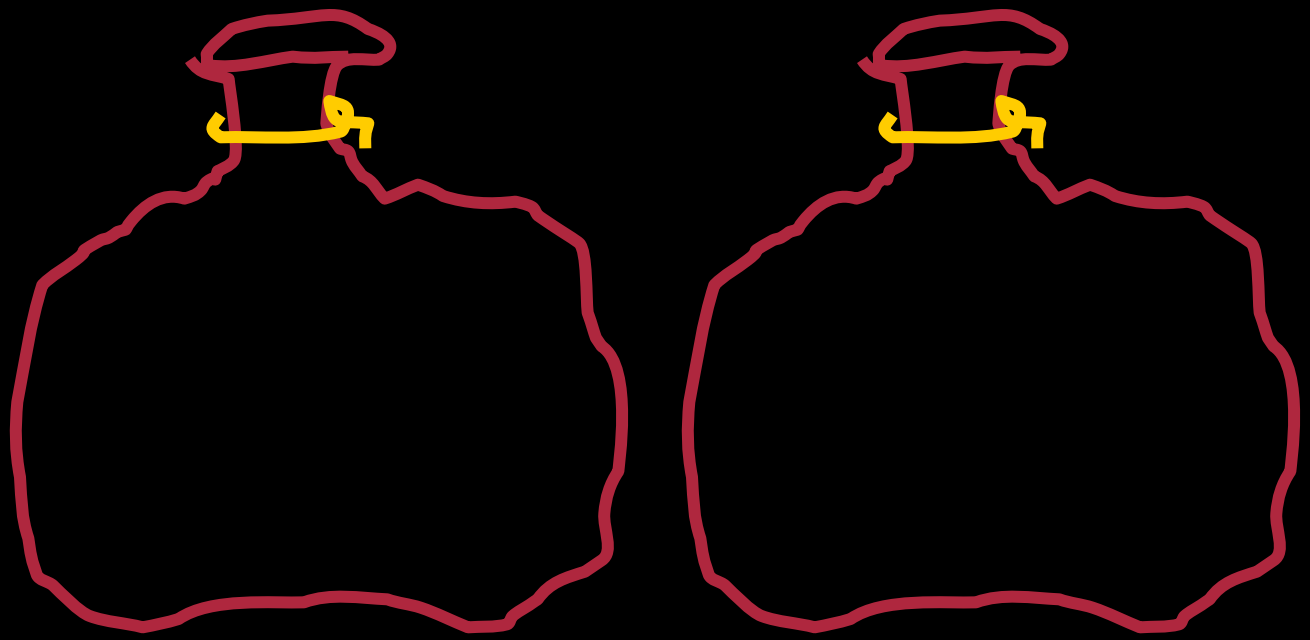

PENGERJAAN DAPAT DILAKUKAN SEBAGAI BERIKUT

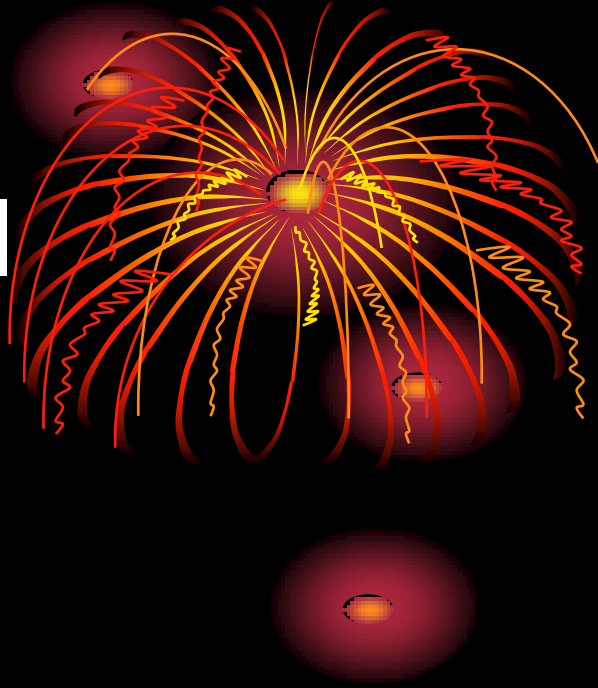

10 - 8 : 2

= 10 - 4

= 6

MENGAPA PENGERJAAN INI SALAH?

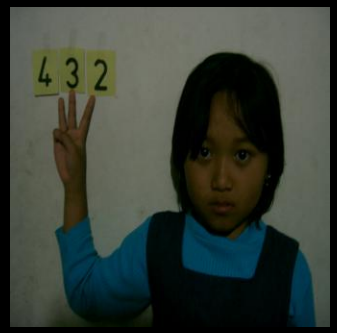

10 - 8 : 2

= 2 : 2

= 1

COBA PERIKSA BANYAK MAINAN SEBAGAI REPRESENTASI 10 – 8 : 2

KESIMPULAN

- **JIKA OPERASI - dan : ditemukan dalam kalimat matematika yang sama, lakukan operasi pembagian terlebih dahulu, baru operasi pengurangan**

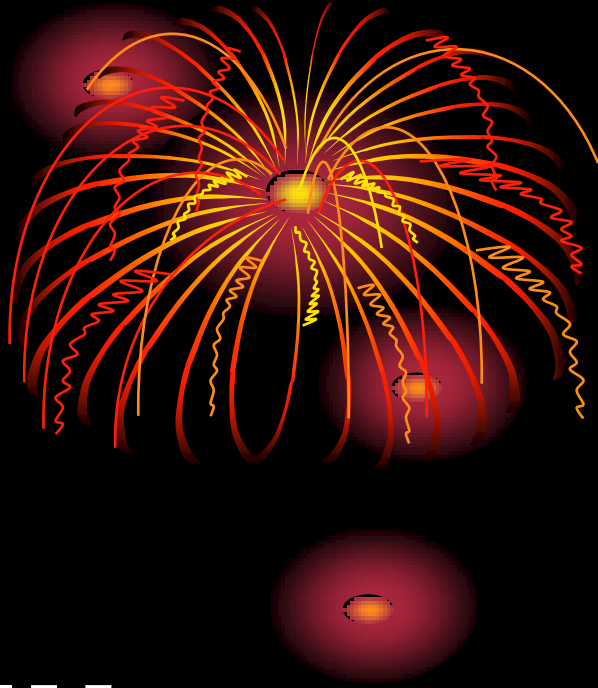

BAGAIMANA, Jika operasi – dan x ditemukan dalam kalimat matematika yang sama? Mana yang harus dikerjakan terlebih dahulu?

TERIMA KASIH

PROSENTASE KEMANFAATAN INDERA

- Melalui mata 83%
- Melalui telinga 11%
- Melalui indera lain 6%